LEGIMUS

10

Gewichte auf Erde, Mond und Mars

Bei dieser Aufgabe sollst du nicht rechnen, sondern schätzen.
Wie schwer sind ein Elefant und ein Lastwagen auf dem Mond und dem Mars?

	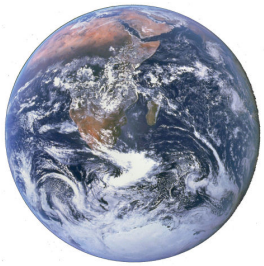 Erde	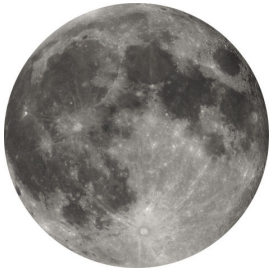 Mond	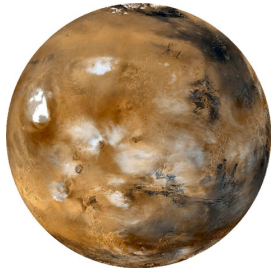 Mars
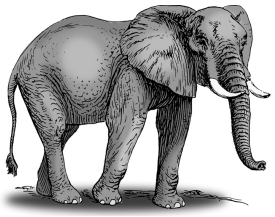	**2t**		
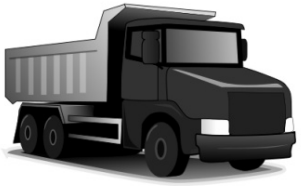	**9t**		